Compter l'argent de ta tirelire

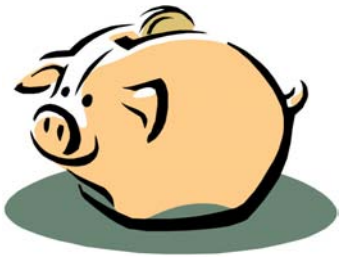

Combien d'argent est dans les différentes tirelires ?
Note le résultat dans la case correspondante.

1€ 2€ 2€ 1€ 1€

10€ 20€ 10€

47 €

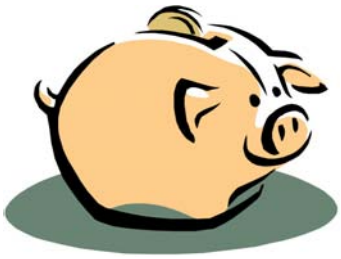

1€ 2€ 2€ 1€ 2€

10€ 50€ 10€ 5€

83 €

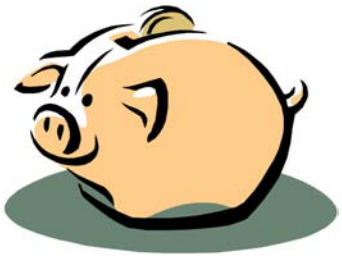

50€ 20€ 10€ 5€ 2€ 1€ 1€

89 €

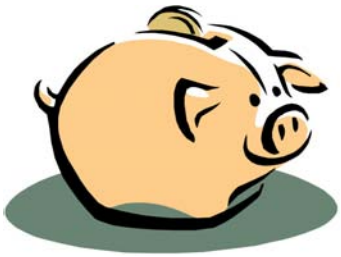

5€ 2€ 20€ 1€ 20€ 2€ 1€ 1€

52 €

JI © Aduis

Les solutions ainsi + de 1000 feuilles pédagogiques différentes sont à télécharger gratuitement sur notre site : www.aduis.com. Jetez-y un coup d'œil !